LONGUEUR	Séquence 1	Séance 1
CE1	TRACE ÉCRITE SANS CONCLUSION	

	Quelle est la bande la plus longue ?
	La bande A mesure …… . La bande B mesure …… .
	……
	…… …… …… ……